Evaluation début Grande Section de maternelle

Mathématiques

Nom :……..

Prénom :…….

Classe :..…… Ecole :…….

Domaine	% de réussite
Approche des nombres : Dénombrer	
Approche des nombres : Quantités	
Formes et grandeurs	
Se repérer dans l'espace et le temps	

Score de réussite Mathématiques	

Exercice 1

Tu as compté jusqu'à :

1 2 3 4 5 6 7 8 9

D1 ☐

10 11 12 13 14 15 16 17 18 19 20

D2 ☐

Exercice 2

Dis- moi, combien il y a de :

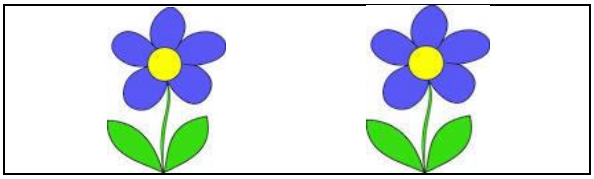

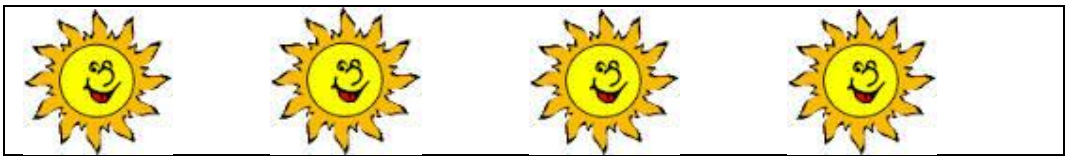

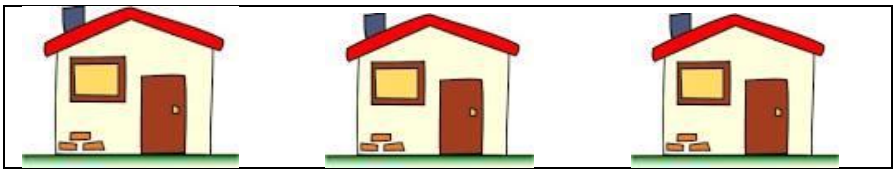

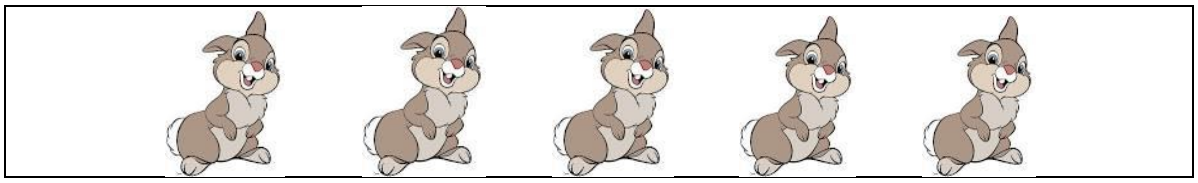

D3 ☐

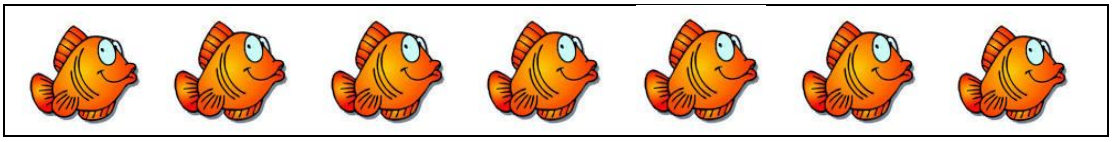

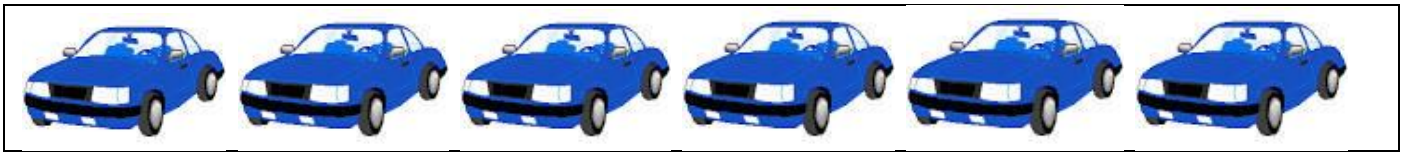

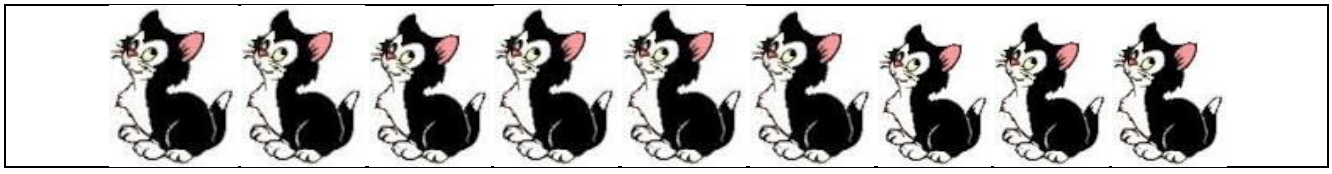

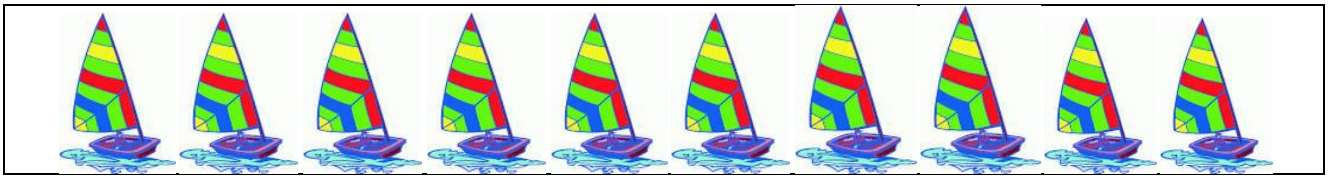

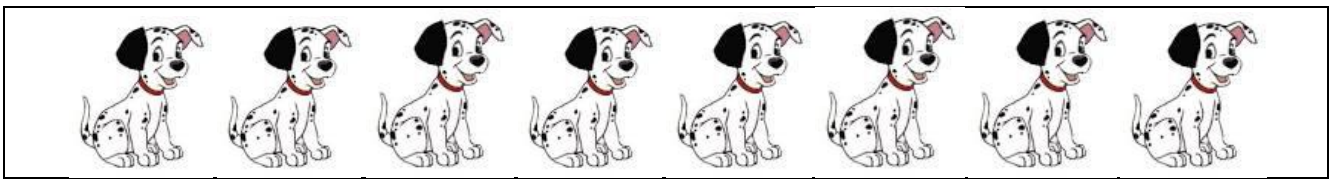

D4 ☐

Exercice 3

Tu as réussi à mettre 2 objets dans la boite ?

oui *non*

Tu as réussi à mettre 4 objets dans la boite ?

oui *non*

Tu as réussi à mettre 5 objets dans la boite ?

oui *non*

D5☐

Tu as réussi à mettre 7 objets dans la boite ?

oui *non*

Tu as réussi à mettre 9 objets dans la boite ?

oui *non*

Tu as réussi à mettre 6 objets dans la boite ?

Oui *non*

Tu as réussi à mettre 10 objets dans la boite ?

Oui *non*

D6 ☐

Exercice 4

1 2 3 4 5 6 7 8 9 10

D7☐

D8 ☐

Exercice 5

Dis-moi très vite combien il y a d'objets dans la carte

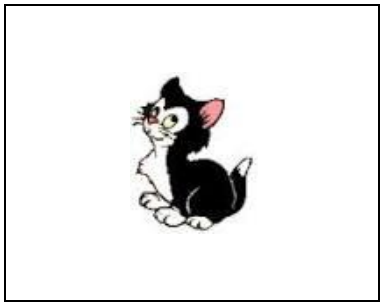

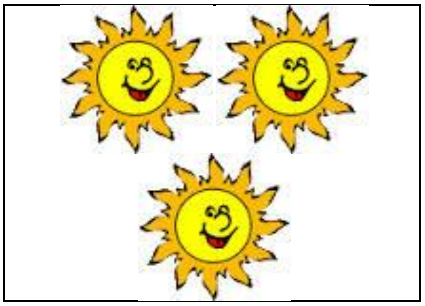

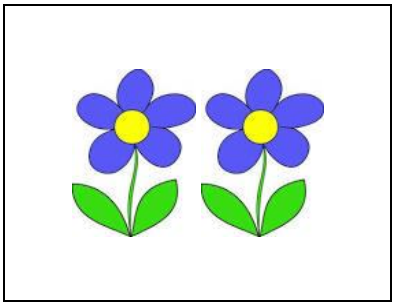

D9 ☐

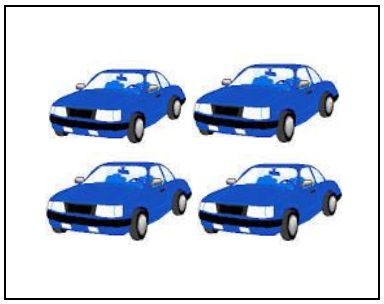

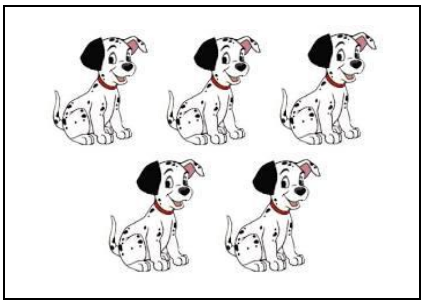

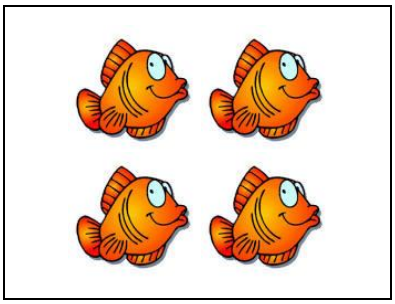

D10 ☐

Exercice 6

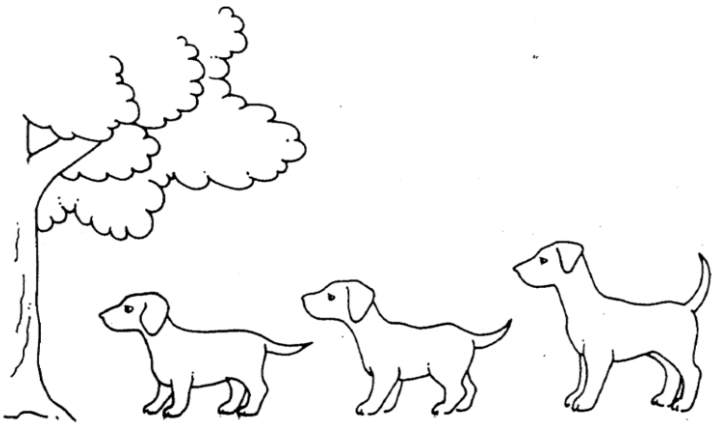

Montre le premier chien.

D11 ☐

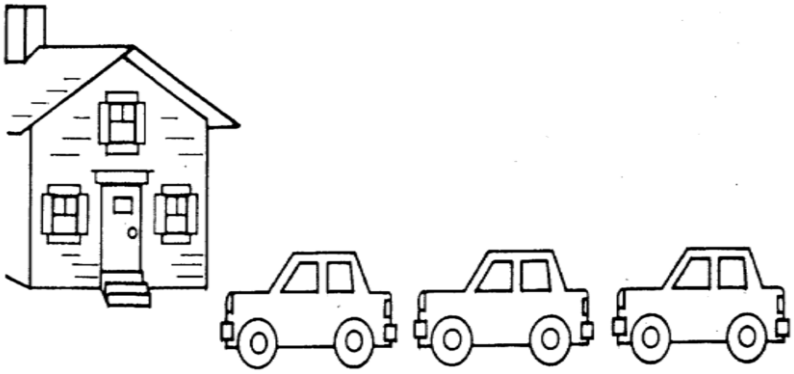

Montre la deuxième voiture.

D12 ☐

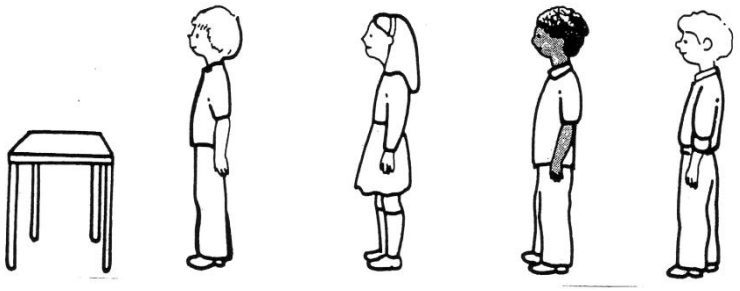

Entoure l'enfant qui est en dernier.

D13 ☐

Exercice 7

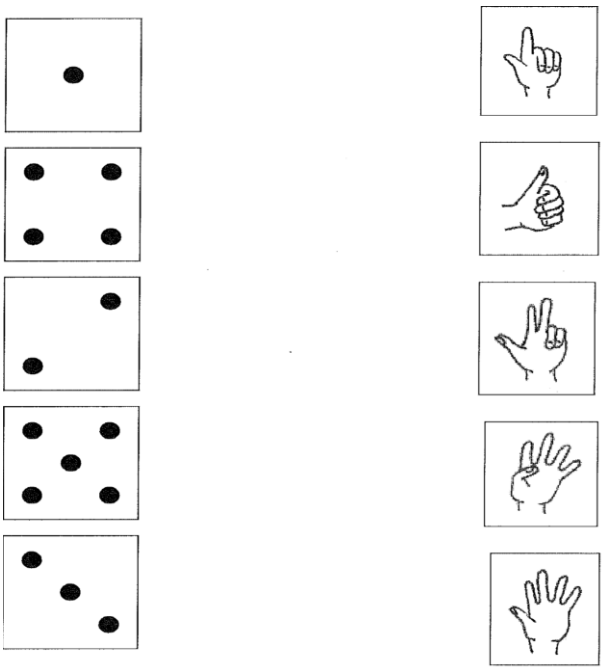

Relie la main qui a le même nombre de doigts que les points du dé.

Q14 ☐

Exercice 8

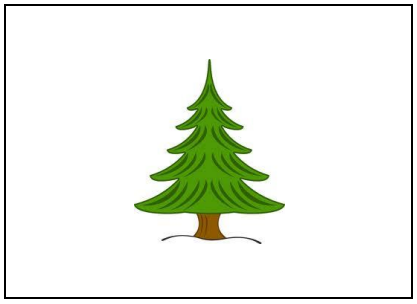

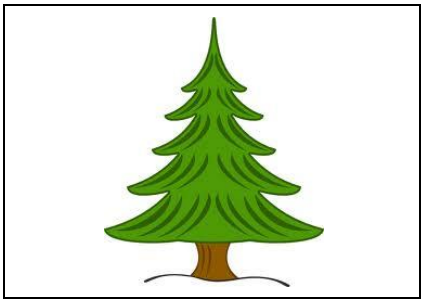

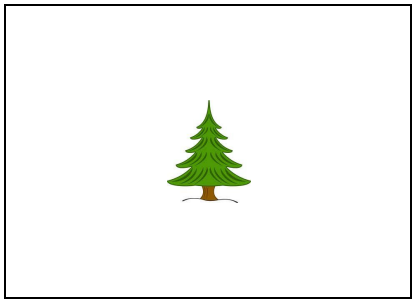

Découpe les sapins et range-les dans les cases du plus petit au plus grand.

Q15 ☐

Exercice 9

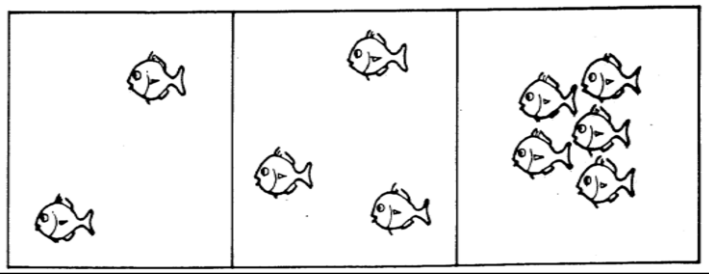

Montre l'image qui a le plus de poissons.

Q16 ☐

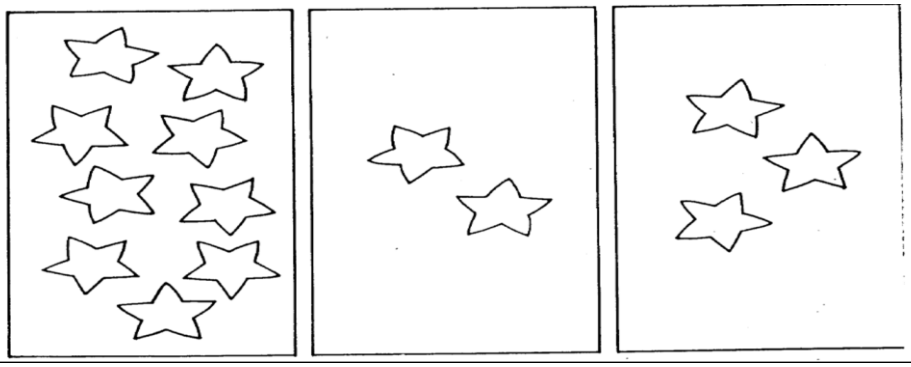

Montre l'image qui a le moins d'étoiles.

Q17 ☐

Exercice 10

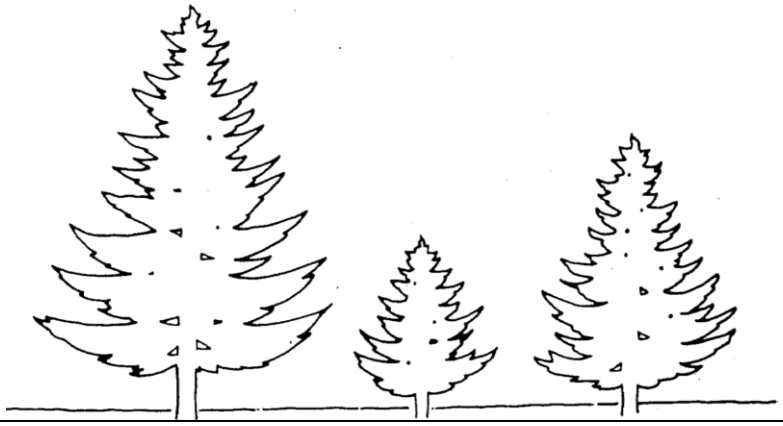

Montre le plus petit sapin.

Q18 ☐

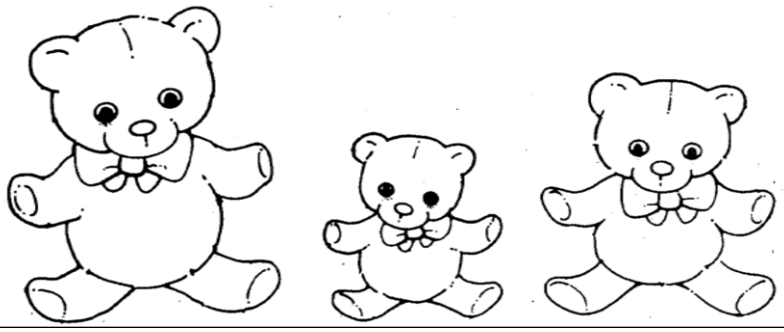

Montre l'ours le plus gros.

Q19 ☐

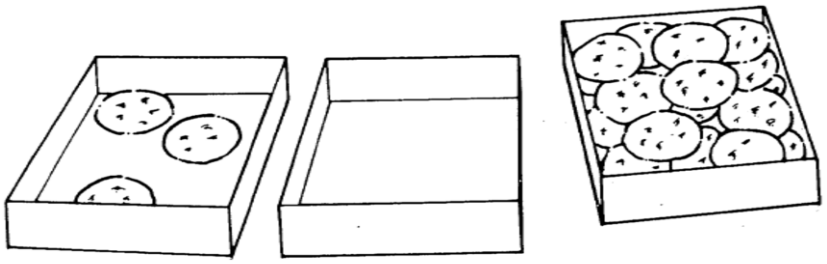

Montre la boite qui a plein de gâteaux .

Q20 ☐

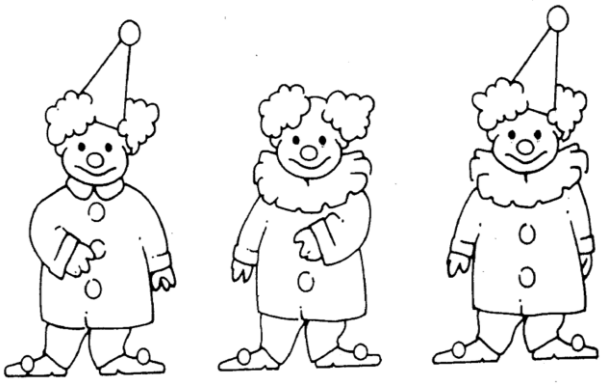

Montre le clown à qui il manque un chapeau .

Q21 ☐

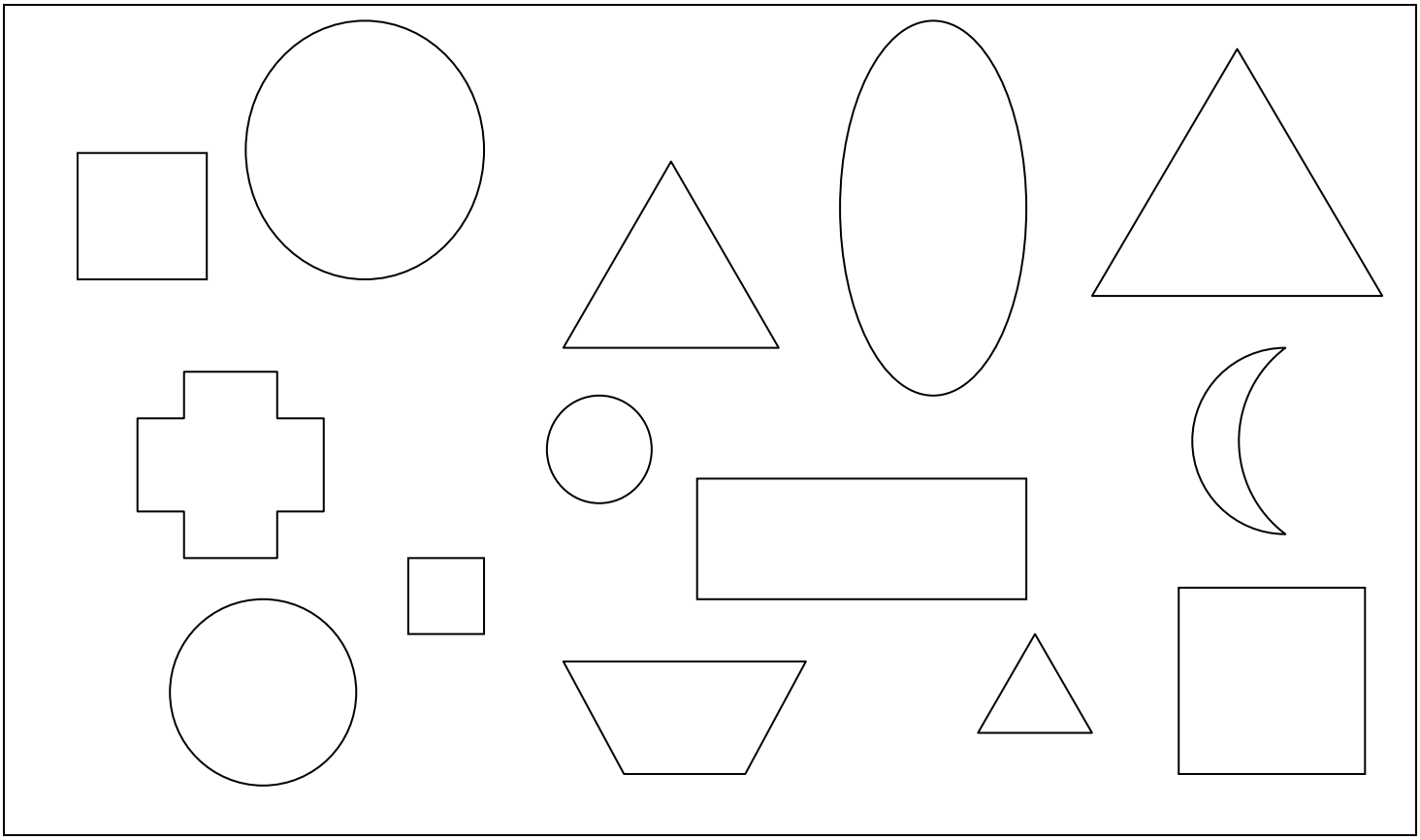

Exercice 11

Colorie en rouge un rond.

Colorie en bleu un carré.

Colorie en vert un triangle.

F22 ☐ F23 ☐ F24 ☐

Exercice 12

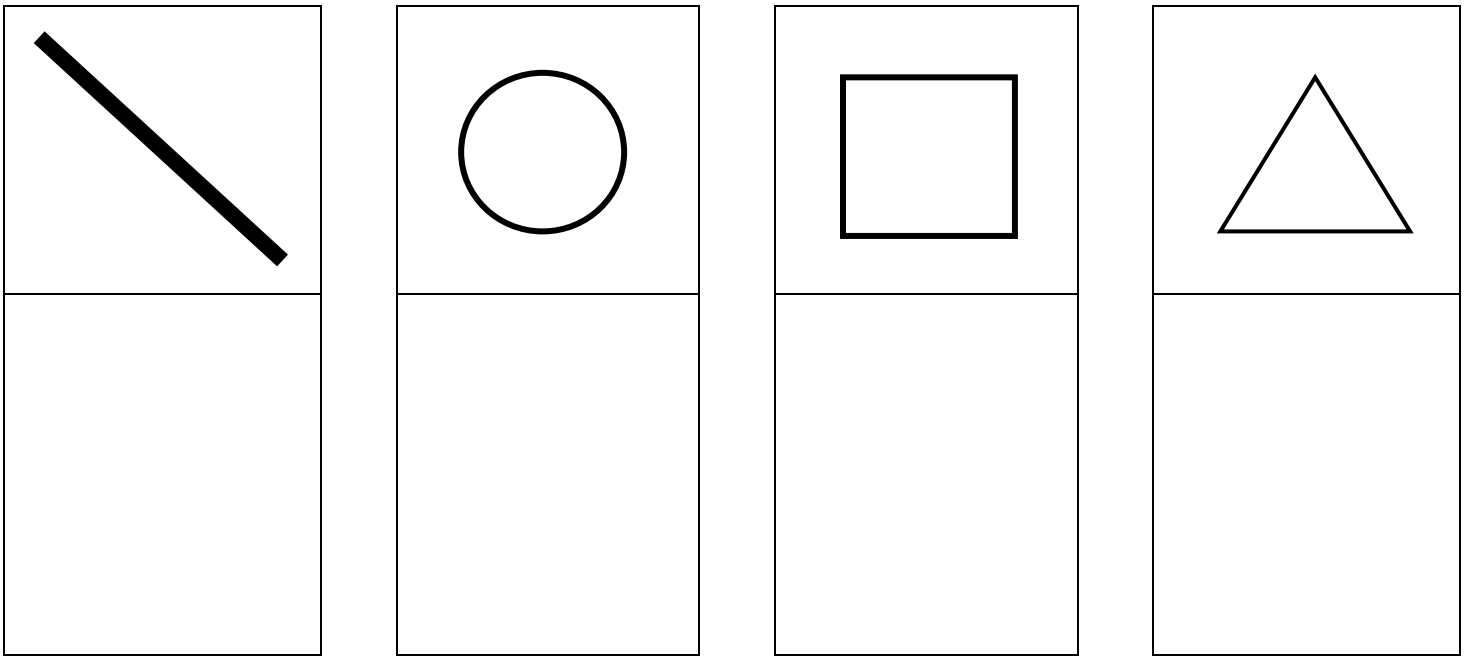

Peux-tu copier les formes sous le modèle ?

F25 ☐ F26 ☐ F27 ☐ F28 ☐

Exercice 13

Peux-tu me donner l'objet le plus lourd ?

F29 ☐

Exercice 14

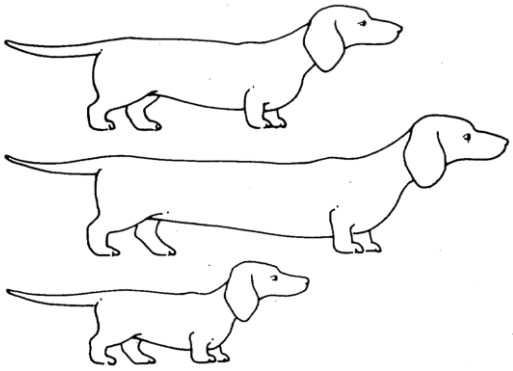

Montre le chien le plus long.

F30 ☐

Exercice 15

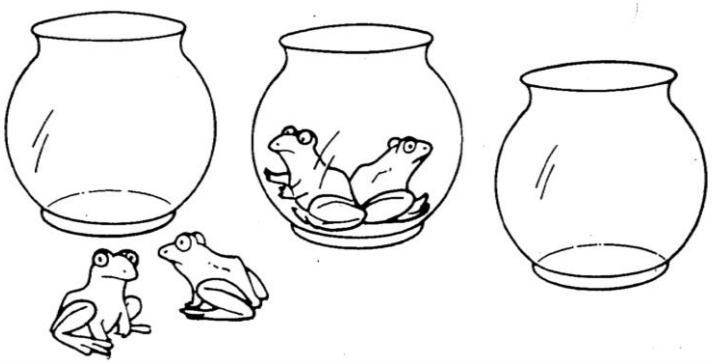

Montre le bocal avec les grenouilles dedans.

R31 ☐

Montre le chat qui est sur la boite.

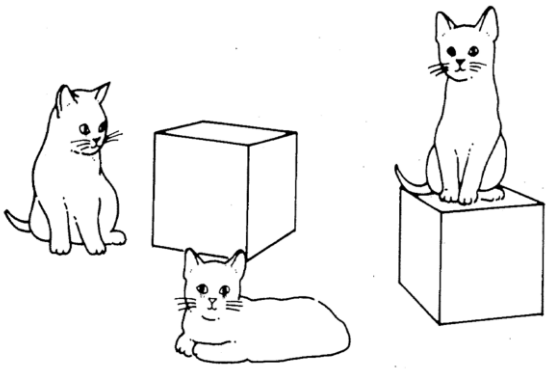

Montre l'oiseau qui est sous la fleur.

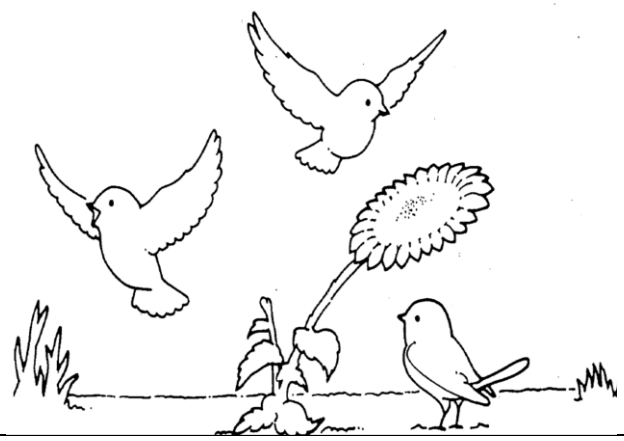

R32 ☐

Montre l'avion le plus bas.

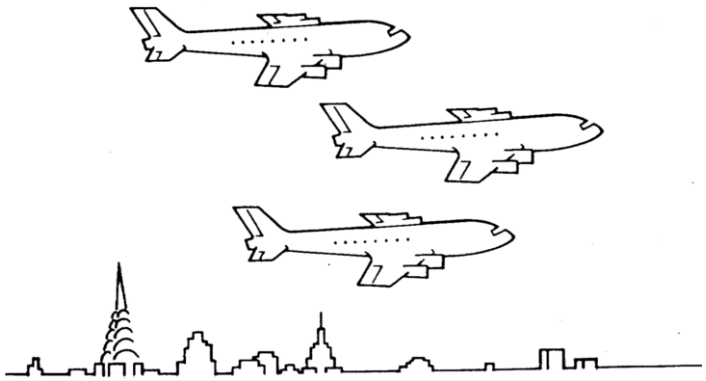

Montre l'oiseau le plus haut.

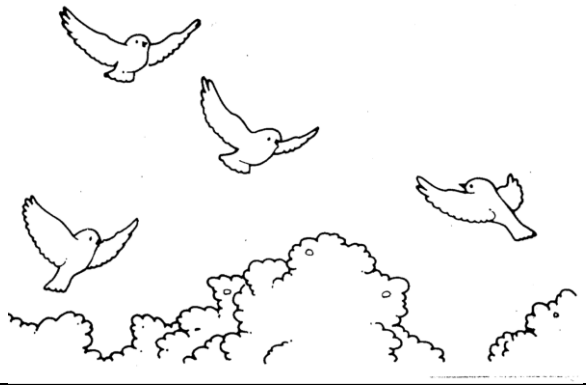

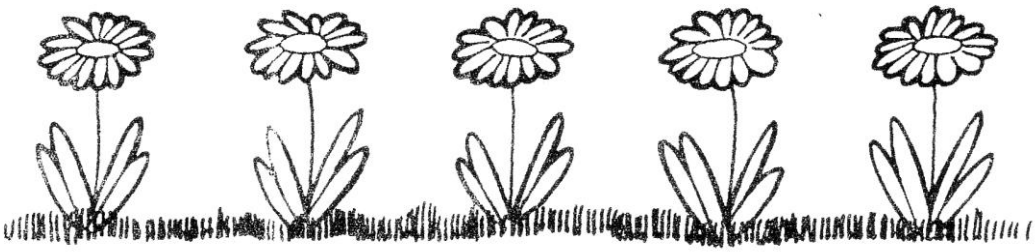

R33 ☐

Montre la fleur qui est au milieu.

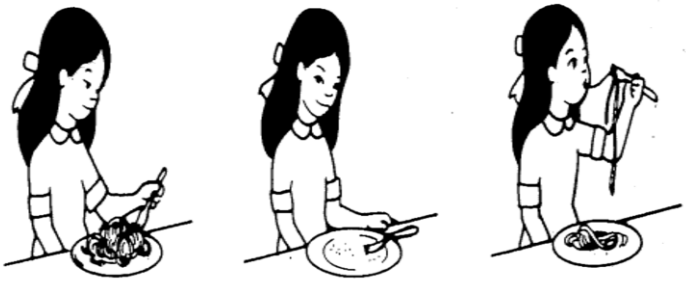

R34 ☐

Montre la fille qui a fini de manger.

R35 ☐